نام و نام خانوادگی:

شماره لیست:

کلاس:

باسمه تعالی

دبیرستان هاتف

دوره اول

آزمون نیمسال اول: رایانه

زمان: ۴۰ دقیقه

تاریخ: ۱۳۹۵/۱۰/۱۴

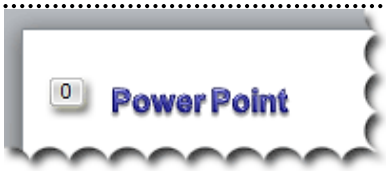

۱- در یک اسلاید، یک عنصر مطابق شکل وجود دارد که بر روی آن یک افکت قرار داده‌ایم. با توجه به شکل نحوهٔ شروع اجرای این افکت کدام یک از حالات زیر است؟

۱) این افکت برای اجرا شدن نیاز به کلیک کردن ندارد و به صورت خودکار با اجرا شدن اسلاید به اجرا در خواهد آمد.

۲) با توجه به شمارهٔ افکت این عنصر می‌توان نتیجه گرفت که این افکت هرگز اجرا نمی‌شود.

۳) پس از اجرا شدن اسلاید با اولین کلیک، این افکت اجرا می‌شود.

۴) افکت این عنصر به کلیک کردن بر روی یک عنصر دیگر وابسته شده است.

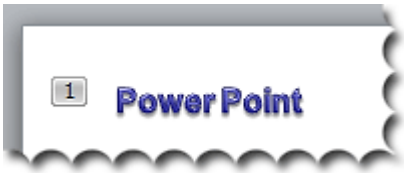

۲- در یک اسلاید تنها یک عنصر مطابق شکل مقابل وجود دارد که بر روی آن یک افکت قرار داده‌ایم. با توجه به شکل، نحوهٔ شروع اجرای این افکت کدام یک از حالات زیر است؟

۱) On Click ۲) With Previous ۳) After Previous ۴) گزینهٔ ۱ و ۲ صحیح است.

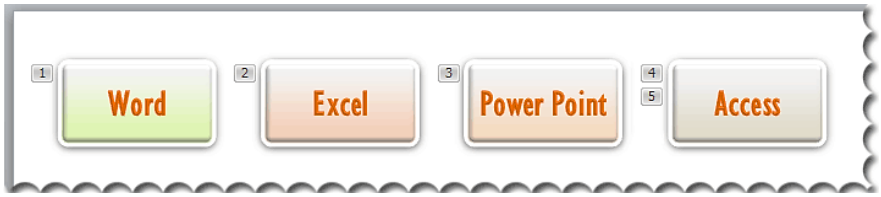

۳- پس از اجرای اسلاید با انجام چند کلیک، می‌توان اولین افکت مربوط به کلید Access اجرا نمود؟

۱) دو کلیک ۲) سه کلیک ۳) چهار کلیک ۴) پنج کلیک

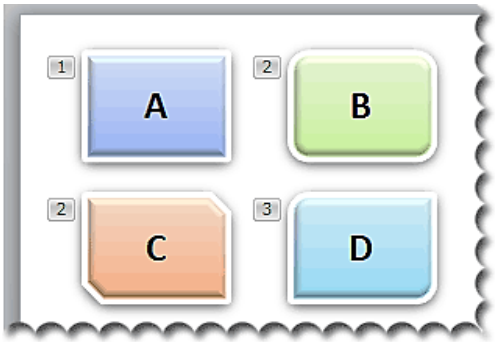

۴- پس از ظاهر شدن اسلاید مقابل برای اجرا شدن افکت مربوط به کلید D به چند کلیک نیاز است؟

۱) دو کلیک

۲) سه کلیک

۳) چهار کلیک

۴) پنج کلیک

۵-

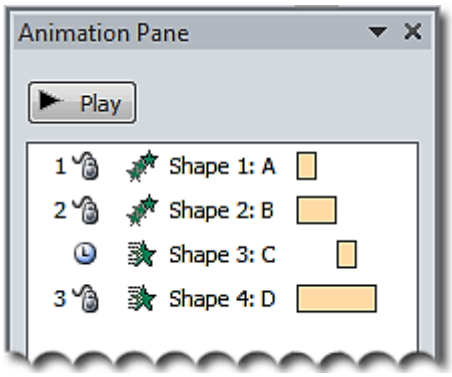

تصویر مقابل Animation Pane مربوط به اسلایدی را نشان می‌دهد که در آن چهار شکل وجود دارد و بر روی شکل‌ها عبارات A، B، C و D نوشته شده است. برای اجرای افکت مربوط به کلید D پس از اجرای اسلاید به چند کلیک نیاز است؟

۱) دو کلیک ۲) سه کلیک

۳) چهار کلیک ۴) پنج کلیک

۶-

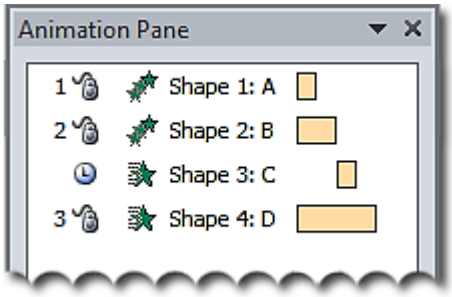

تصویر مقابل Animation Pane مربوط به اسلایدی را نشان می‌دهد که در آن چهار شکل وجود دارد و بر روی شکل‌ها عبارات A، B، C و D نوشته شده است. اجرای افکت مربوط به کدام کلید نیازی به کلیک ندارد؟

۱) A ۲) B

۳) C ۴) D

۷-

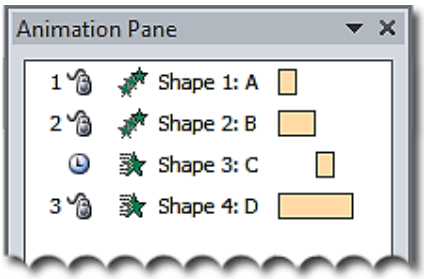

در یک اسلاید چهار شکل وجود دارد که بر روی آنها عبارات A، B، C و D نوشته شده است. کدامیک از گزینه‌های زیر در رابطه با اجرای افکت کلیدهای B و C صحیح است؟

۱) افکت این دو کلید به صورت هم زمان و با اولین کلیک پس از خاتمه افکت کلید A اجرا می‌شود.

۲) افکت این دو کلید به صورت هم زمان و به صورت خودکار پس از خاتمه افکت مربوط به کلید A اجرا می‌شود.

۳) افکت کلید C به صورت خودکار و پس از خاتمهٔ افکت کلید B اجرا خواهد شد.

۴) پس از اجرای افکت مربوط به کلید B با اولین کلیک، افکت مربوط به کلید C اجرا می‌شود.

۸-

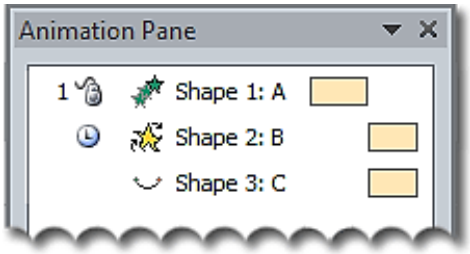

در یک اسلاید سه شکل وجود دارد که بر روی آنها عبارات A، B و C نوشته شده است. کدام یک از گزینه‌های زیر در رابطه با اجرای افکت کلیدهای B و C صحیح است؟

۱) افکت این دو کلید به صورت هم زمان و با اولین کلیک پس از خاتمه افکت کلید A اجرا می‌شود.

۲) افکت این دو کلید به صورت هم زمان و به صورت خودکار پس از خاتمهٔ افکت مربوط به کلید A اجرا می‌شود.

۳) افکت کلید C به صورت خودکار و پس از خاتمهٔ افکت کلید B اجرا خواهد شد.

۴) پس از اجرای افکت مربوط به کلید B با اولین کلیک، افکت مربوط به کلیدC اجرا می‌شود.

۹-

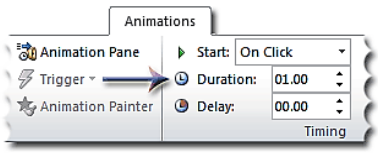

مطابق شکل مقابل مقدار Duration برای یک افکت عدد ۱ تعیین شده است. در صورتی که این عدد را به ۲ تغییر دهیم، چه تغییری در اجرای افکت رخ خواهد داد؟

۱)افکت بجای یک مرتبه، دو مرتبه اجرا می‌شود. ۲)اجرای افکت بجای یک ثانیه، دو ثانیه طول می‌کشد.

۳)افکت با دو ثانیه تأخیر اجرا می‌شود. ۴)تمام موارد فوق صحیح است.

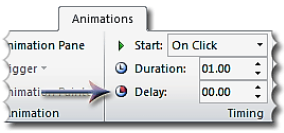

۱۰- مطابق شکل مقابل مقدار Delay برای یک افکت عدد ۰ تعیین شده است. در صورتی که این عدد را به ۲ تغییر دهیم، چه تغییری در اجرای افکت رخ خواهد داد؟

۱)افکت بجای یک مرتبه، دو مرتبه اجرا می‌شود.
۲)اجرای افکت بجای یک ثانیه، دو ثانیه طول می‌کشد.
۳)افکت با دو ثانیه تأخیر اجرا می‌شود.
۴)تمام موارد فوق صحیح است.

۱۱-

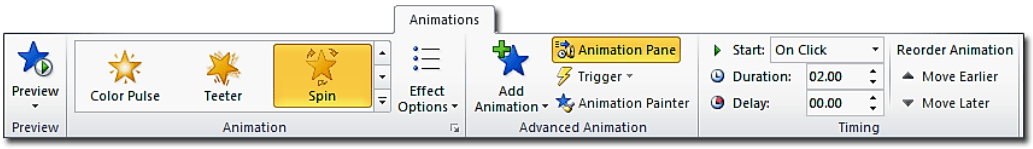

برای یک عنصر افکتی جهت چرخش آن قرار داده‌ایم. از طریق کدام یک از قسمت‌های موجود در برگهٔ Animations می‌توان میزان چرخش و یا جهت چرخش را تغییر داد؟

۱) Effect Options
۲) Add Animation
۳) Trigger
۴) Duration

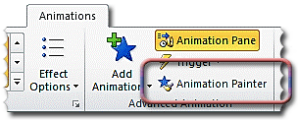

۱۲- در برگه Animation، دستوری به نام Animation Painter وجود دارد.
کدام یک از گزینه‌های زیر معرف عملکرد این دستور است؟

۱) با استفاده از این دستور می‌توان قالب‌بندی یک عنصر مانند رنگ، سایه، کادر و ... را بر روی یک عنصر دیگر اعمال نمود.
۲) این دستور می‌تواند افکت‌های موجود بر روی یک عنصر را بر روی یک یا چند عنصر دیگر کپی نماید.
۳) این دستور Transition یک اسلاید را بر روی یک اسلاید دیگر کپی می‌نماید.
۴) تمام موارد فوق صحیح است.

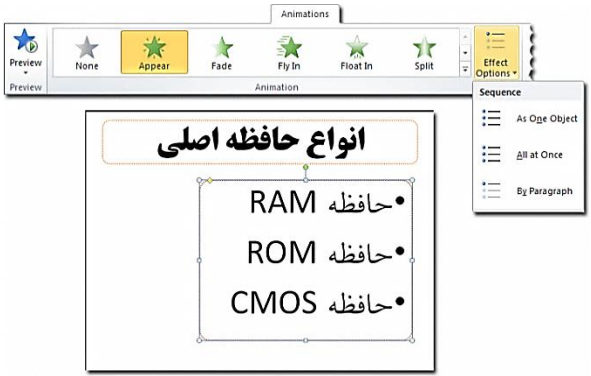

۱۳- در یک اسلاید یک Body Placeholder حاوی سه پاراگراف قرار دارد. بر روی این Placeholder، یک افکت برای ظاهر شدن آن قرار داده و گزینه‌ی All at Once را برای آن از Effect Optinoe انتخاب نموده‌ایم. پس از انجام این عملیات، Animation Pane به چه صورتی مشاهده خواهد شد؟

۱)
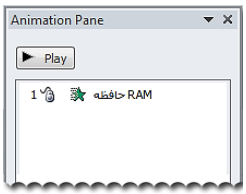

۲)
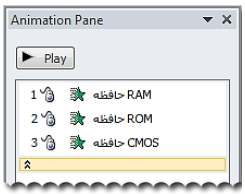

۳)
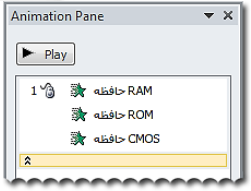

۴)
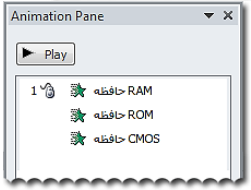

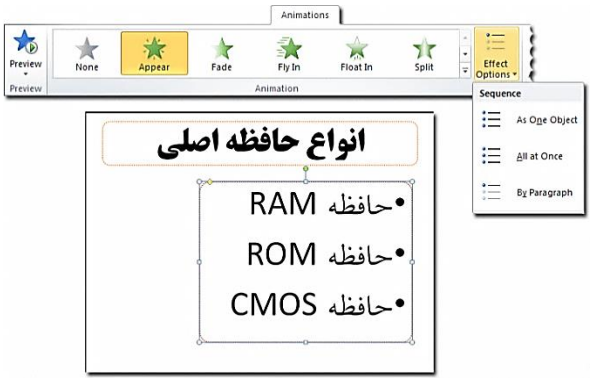

۱۴- در یک اسلاید یک Body Placeholder حاوی سه پاراگراف قرار دارد. بر روی این Placeholder، یک افکت برای ظاهر شدن آن قرار داده و گزینه‌ی By Paragraph را برای آن از Effect Optinoe انتخاب نموده‌ایم. پس از انجام این عملیات، Animation Pane به چه صورتی مشاهده خواهد شد؟

۱)
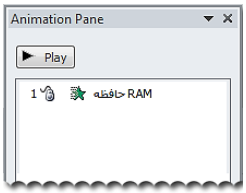

۲)
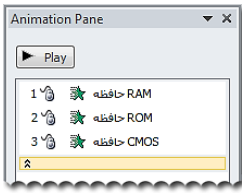

۳)
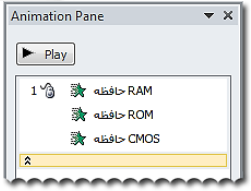

۴)
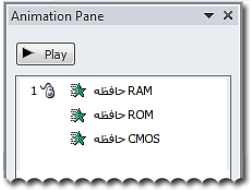

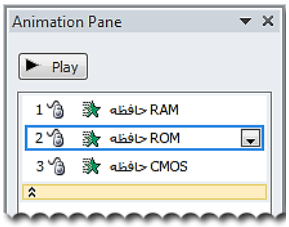

۱۵- در یک اسلاید یک Body Placeholder حاوی سه پاراگراف قرار دارد. بر روی این Placeholder، یک افکت برای ظاهر شدن آن قرار داده‌ایم. درصورتی که مطابق شکل، یکی از افکت‌ها را تغییر بدهیم، کدام‌یک از گزینه‌های زیر، اتفاق خواهد افتاد؟

۱)تنها افکت انتخاب شده، تغییر می‌کند.
۲)همه افکت‌ها تغییر می‌کنند.
۳)هیچ‌کدام از افکت‌ها تغییر نمی‌کنند.
۴)افکت اول و دوم تغییر می‌کند.

۱۶-

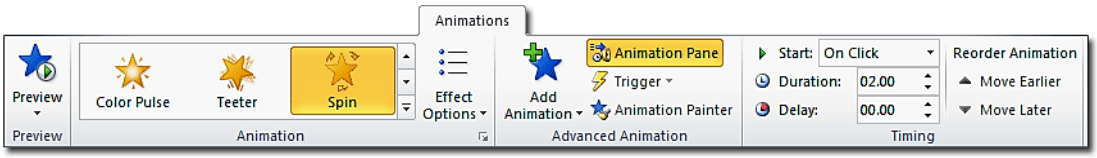

بر روی یک عنصر افکتی قرار داده‌ایم و می‌خواهیم اجرای آن افکت را به کلیک کردن بر روی یک عنصر دیگر وابسته نماییم. از طریق کدام یک از گزینه‌های موجود در برگهٔ Animations می‌توان این عمل را انجام داد؟

۱) Effect Options
۲) Trigger
۳) Add Animation
۴) Animation Painter

۱۷-

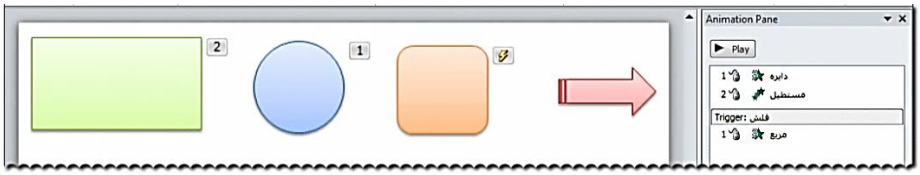

در شکل زیر کلیک کردن بر روی فلش باعث اجرای افکت کدام‌یک از عناصر دیگر خواهد شد؟

۱) شکل مستطیل
۲) شکل مربع
۳) اشکال دایره و مستطیل
۴) هیچکدام

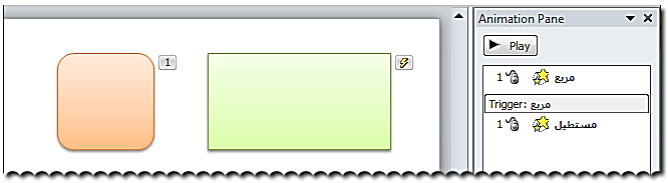

۱۸- بر روی عناصر موجود در شکل مقابل، یک نوع افکت یکسان قرار داده شده است. کدام‌یک از گزینه‌های زیر در رابطه با اجرای افکت هر کدام از این عناصر، **صحیح نیست**؟

۱) با کلیک کردن بر روی شکل مربع، افکت شکل مستطیل، اجرا می‌شود.
۲) پس از اجرای اسلاید، با اولین کلیک یا فشار دادن کلید Space، افکت شکل مربع اجرا می‌شود.

۳) تنها با انجام عمل کلیک می‌توان افکت این عناصر را به نمایش درآورد.

۴) پس از اجرای اسلاید، فشار کلید Space برای دومین بار ، باعث انتقال به اسلاید بعدی می‌شود.

۱۹-

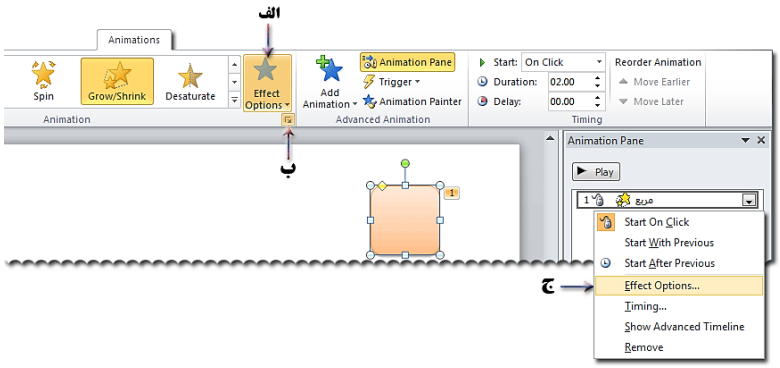

از طریق کدام‌یک از گزینه‌های نشان داده شده در شکل می‌توان به یک افکت صدا اختصاص داد؟

۱) با استفاده از گزینه‌های موجود در دستور Effect Options در گروه Animation

۲) با انتخاب DialogBoxLauncher موجود در گروه Animation

۳) با انتخاب گزینه Effect Option از منوی بازشده در Animation Pane

۴) گزینه‌ی ۲ و ۳ صحیح است

۲۰-

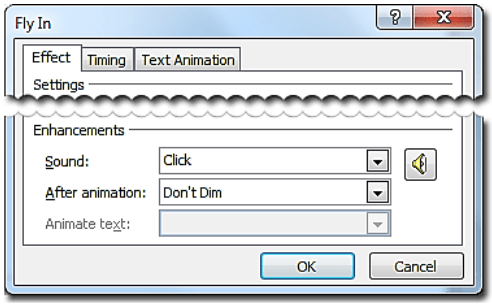

تصویر زیر خصوصیات افکت Fly In که بر روی یک عنصر قرار داده شده است را نشان می‌دهد. کدام‌یک از گزینه‌های زیر در رابطه با خصوصیت صدا، در زمان اجرای این افکت صحیح است؟

۱) به اجرای این افکت صدایی اختصاص داده نشده است

۲) هم زمان با اجرای این افکت، صدای Click پخش می‌شود.

۳) صدای اختصاص داده شده به این عنصر تنها با کلیک کردن بر روی آن شنیده می‌شود.

۴) تنها در صورت کلیک کردن بر روی این عنصر و با خاتمهٔ افکت FlyIn، صدای اختصاص داده شده به آن شنیده می‌شود.

۲۱-

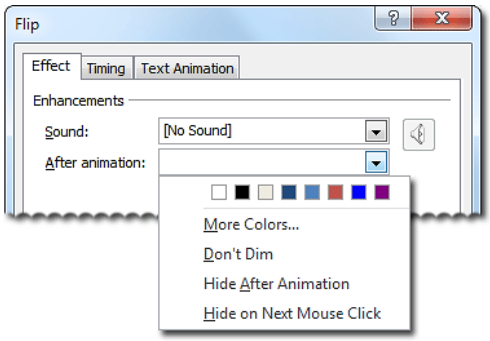

بر روی یک عنصر افکت Flip را جهت ظاهر شدن آن قرار داده‌ایم. انتخاب یک رنگ از منوی باز شوندهٔ After animation در تصویر زیر باعث انجام چه عملی خواهد شد؟

۱) با انتخاب رنگ از قسمت نشان داده شده، رنگ عنصر مورد نظر بلافاصله تغییر خواهد کرد.

۲) پس از اجرای افکت Flip، رنگ عنصر مورد نظر تغییر می‌کند.

۳) اگر عنصر در یک Place Holder قرار داشته باشد، رنگ متن و پس‌زمینه‌ی Place Holder بلافاصله به رنگ انتخاب شده تغییر خواهد کرد.

۴) هیچکدام

۲۲-

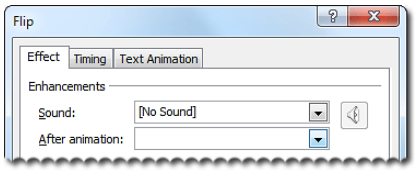

در کادر محاوره‌ای Effect Option برای هر افکت منوی بازشونده‌ای وجود دارد به نام After animation که با استفاده از آن می‌توان پس از خاتمه‌ی افکت، عملیاتی را بر روی عنصر اعمال نمود. کدام‌یک از عملیات زیر را **نمی‌توان** با استفاده از گزینه‌های موجود در این منو، بر روی عنصر انجام داد؟

۱) مخفی کردن عنصر با اولین کلیک پس از خاتمه‌ی افکت آن

۲) مخفی کردن عنصر بلافاصله پس از خاتمه‌ی افکت آن

۳) جابجا نمودن عنصر بلافاصله پس از خاتمه‌ی افکت آن

۴) تغییر رنگ عنصر پس از خاتمه‌ی افکت آن و هم زمان با شروع افکت عنصر بعدی

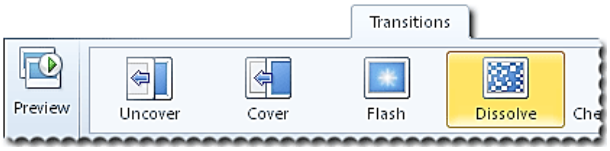

۲۳- یک فایل Power Point را باز نموده‌ایم که دارای ۱۰ اسلاید است و اسلاید سوم در آن انتخاب شده است. انتخاب دستور نشان داده شده در شکل مقابل چه تاثیری در این فایل خواهد داشت؟

۱) یک افکت به نام Dissolve برای ظاهر شدن تمام اسلایدهای موجود در فایل قرار می‌دهد.

۲) برای اسلاید اول تا اسلاید فعال یعنی اسلاید سوم، یک افکت به نام Dissolve جهت ظاهر شدن آنها قرار می‌دهد.

۳) تنها بر روی اسلاید سوم یک افکت به نام Dissolve جهت ظاهر شدن آن قرار می‌دهد.

۴) برای تمام اسلایدهایی که Layout آنها مشابه اسلاید سوم است یک افکت به نام Dissolve جهت ظاهر شدن آنها قرار می‌دهد.

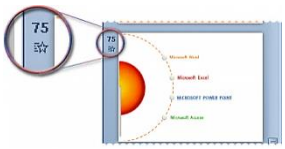

۲۴- در قسمت Slide Pane و در زیر شمارهٔ بعضی از اسلایدها علامتی مطابق شکل مقابل مشاهده می‌شود. کدامیک از عبارات زیر در رابطه با این علامت صحیح است؟

۱) این علامت در اسلایدهایی مشاهده می‌شود که برای ظاهر شدن آنها یک افکت تعریف شده باشد.

۲) در صورتی که در یک اسلاید عنصری که دارای Animation است وجود داشته باشد، این علامت ظاهر می‌شود.

۳) با کلیک کردن بر روی این علامت، افکت‌ها و Animationهای اسلاید در قسمت Slide Pane به نمایش در می‌آید.

۴) تمام موارد فوق صحیح است.

۲۵-

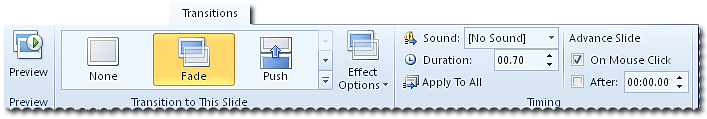

می‌خواهیم افکتی را برای ظاهر شدن تمام اسلایدهای موجود در Power Point مورد استفاده قرار دهیم. برای این کار،از کدام روش‌های زیر می‌توان استفاده نمود؟

۱) امکان انجام چنین عملی در Power Point وجود ندارد.

۲) انتخاب یک افکت و Click بر روی دستور Apply To All.

۳) Select نمودن تمام اسلایدهای موجود در فایل و انتخاب افکت مورد نظر.

۴) گزینه ۲ و ۳ صحیح است.

۲۶-

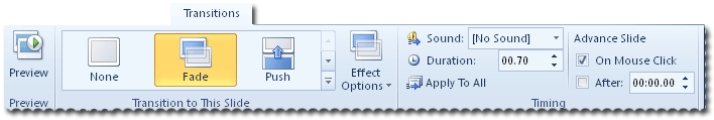

برای ظاهر شدن یک اسلاید افکتی تعیین نموده‌ایم که بسیار سریع اجرا می‌شود. با استفاده از کدامیک از گزینه‌های موجود در برگهٔ Transition می‌توان زمان اجرای آن را افزایش داد؟

۱) با استفاده از گزینهٔ Duration

۲) با استفاده از گزینهٔ After

۳) با استفاده از گزینه‌های موجود در دستور باز شوندهٔ Effect Options

۴) امکان تغییر زمان اجرای افکت جهت ظاهر شدن اسلایدها وجود ندارد.

۲۷-

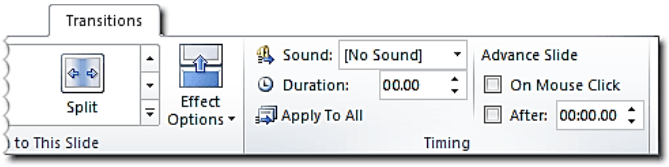

می‌خواهیم اسلایدهای موجود در یک Presentation بدون انجام عمل کلیک و به صورت خودکار پس از گذشت ۵ ثانیه عوض شوند. با استفاده از کدام‌یک از گزینه‌های موجود در برگه‌ی Transitons می‌توان این عمل را انجام داد؟

۱) وارد کردن عدد ۵ در قسمت Duration

۲) قسمت After را فعال کرده و عدد ۵ را برای آن انتخاب می‌کنیم.

۳) انتخاب یک Slide Transition برای اسلایدها و تنظیم طول مدت اجرای آن به میزان ۵ ثانیه

۴) امکان انجام چنین عملی در Power Point وجود ندارد.

۲۸- در قسمت Action Buttons از منوی باز شونده‌ی Shapes گزینه‌های مختلفی وجود دارد. با استفاده از کدام‌یک از آنها می‌توان در زمان اجرا، به آخرین اسلاید دسترسی پیدا نمود؟

۱) Next Slide

۲) Last Slide

۳) End Show

۴) Previous Slide

۲۹-

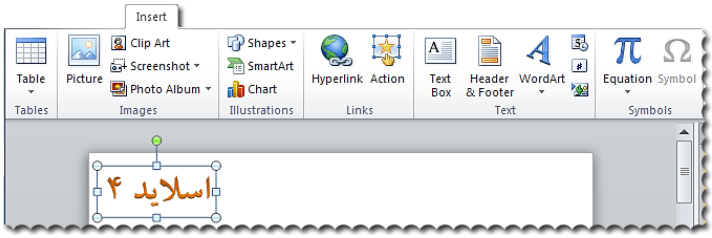

در اسلایدی یک WordArt مطابق شکل زیر وارد نموده‌ایم. با استفاده از کدام‌یک از گزینه‌های موجود در برگه‌ی Insert می‌توان قابلیتی به آن اضافه نمود که در زمان اجرا، با انتقال موس بر روی WordArt نمایش اسلایدها خاتمه یابد.

۱) Action

۲) Hyperlink

۳) Header & Footer

۴) Equation

۳۰-

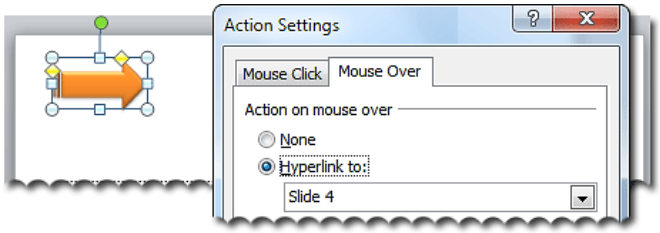

شکل زیر قسمتی از پنجمین اسلاید موجود در یک Presentation را نشان می‌دهد. بر روی عنصر موجود در این اسلاید تنظیماتی مطابق شکل اعمال شده است. کدام‌یک از عبارات زیر در رابطه با عملکرد این کلید در زمان اجرا، صحیح است؟

۱) Action تعیین شده برای شکل با انجام عمل کلیک بر روی آن رخ می‌دهد.

۲) با انتقال موس بر روی شکل، Action تعیین شده برای عنصر انجام می‌شود.

۳) نتیجه‌ی اجرای Action تعیین شده برای عنصر، انتقال به اسلاید چهارم است.

۴) گزینه‌ی ۲ و ۳ صحیح است.